Nombre_____ Apellido_____ Clase_____ Nº__

Encierra en un círculo ○ la respuesta correcta

1	¿Cuántas manzanas hay? 🍎🍎🍎	2	3
		4	5
2	¿Cuántos plátanos hay? 🍌🍌🍌🍌🍌	4	5
		3	2
3	¿Cuántas naranjas hay? 🍊🍊	1	2
		3	4
4	¿Cuántas uvas hay? 🍇🍇🍇🍇	3	4
		5	1
5	¿Cuántas sandías hay? 🍉	1	2
		3	4