Nama_____ Nama Keluarga_____ Kelas_____

Lingkari ⭕ jawaban yang benar

1	**Yang mana lingkaran?**	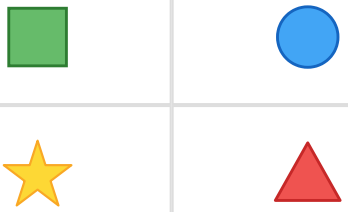
2	**Yang mana segitiga?**	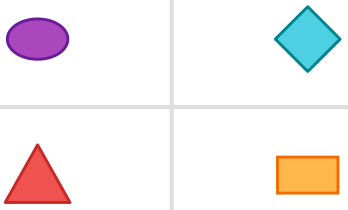
3	**Yang mana persegi?**	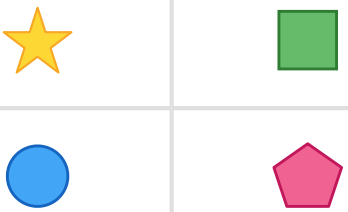
4	**Yang mana bintang?**	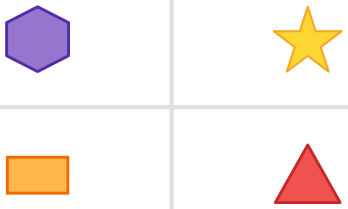
5	**Yang mana persegi panjang?**	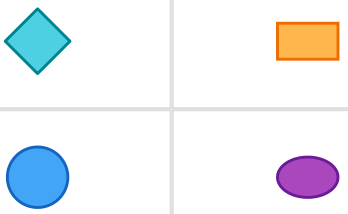